LONGUEUR	Séquence 2	Séance 1
CP	TRACE ÉCRITE SANS CONCLUSION	

Quelle est la ligne la plus longue, la bleue ou la verte ?

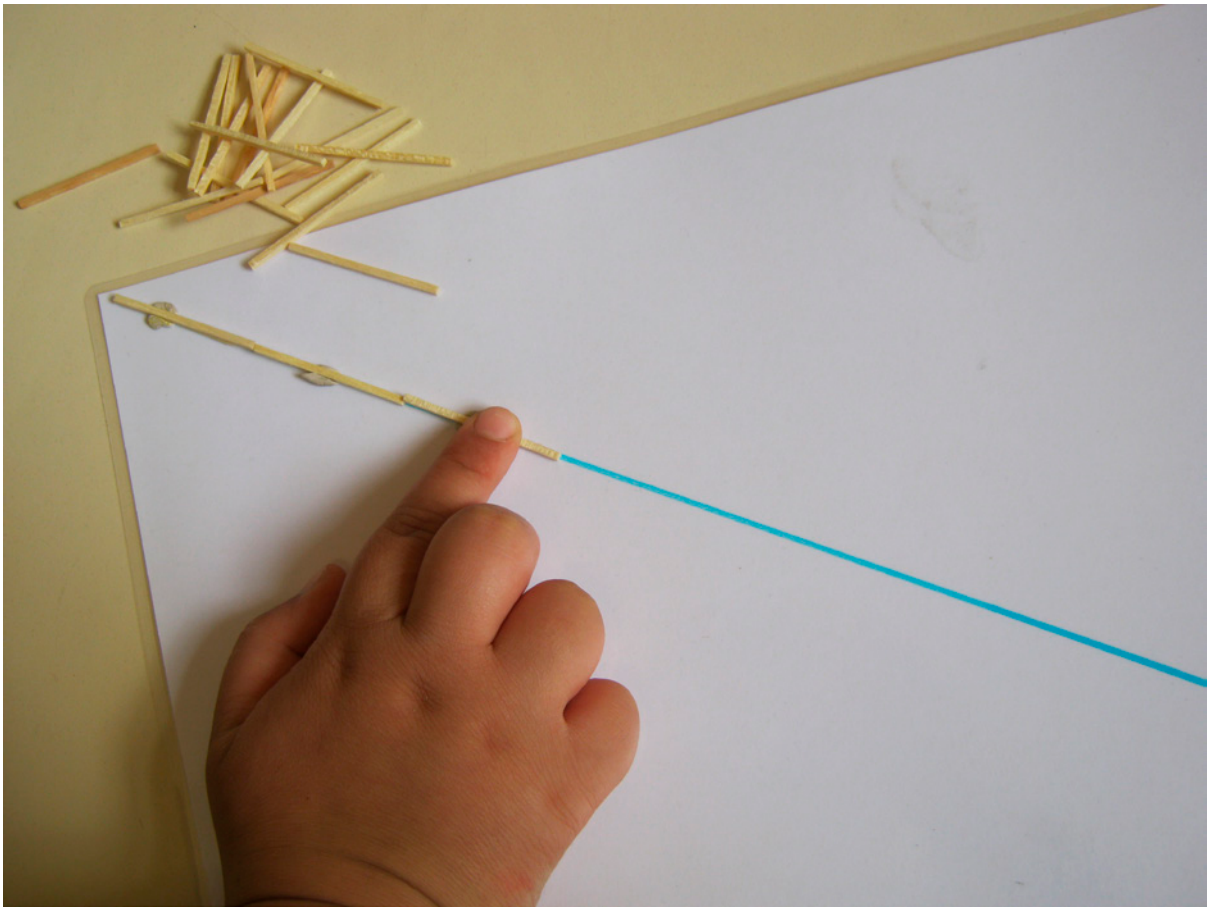

La ligne bleue mesure ……. bâtons.

La ligne verte mesure ……. bâtons.

……

……

……

……